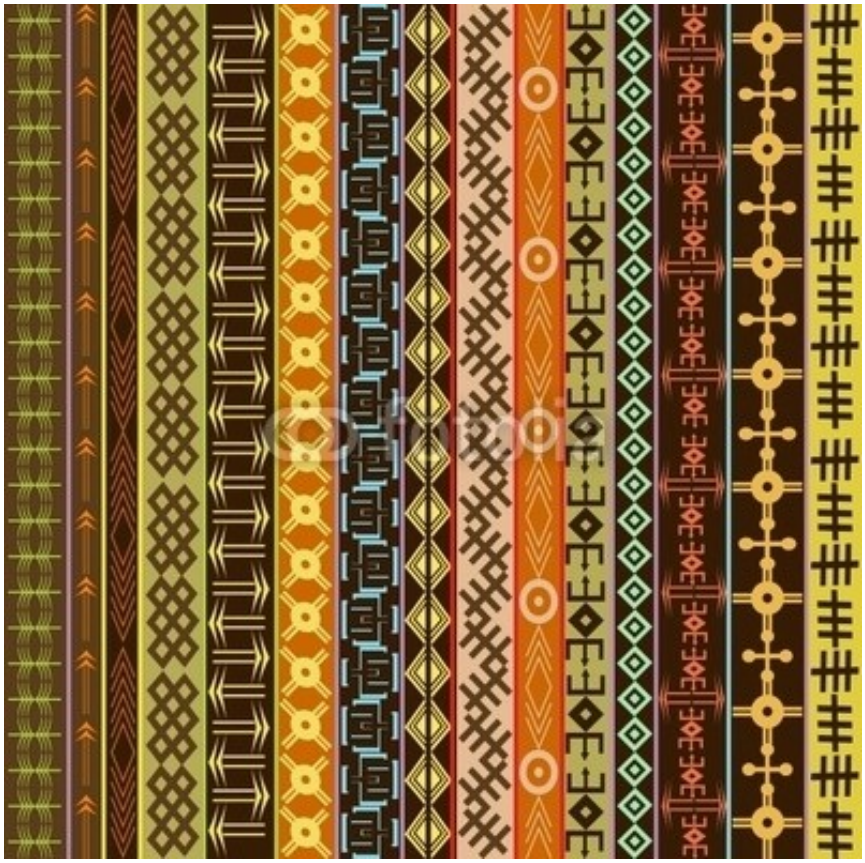

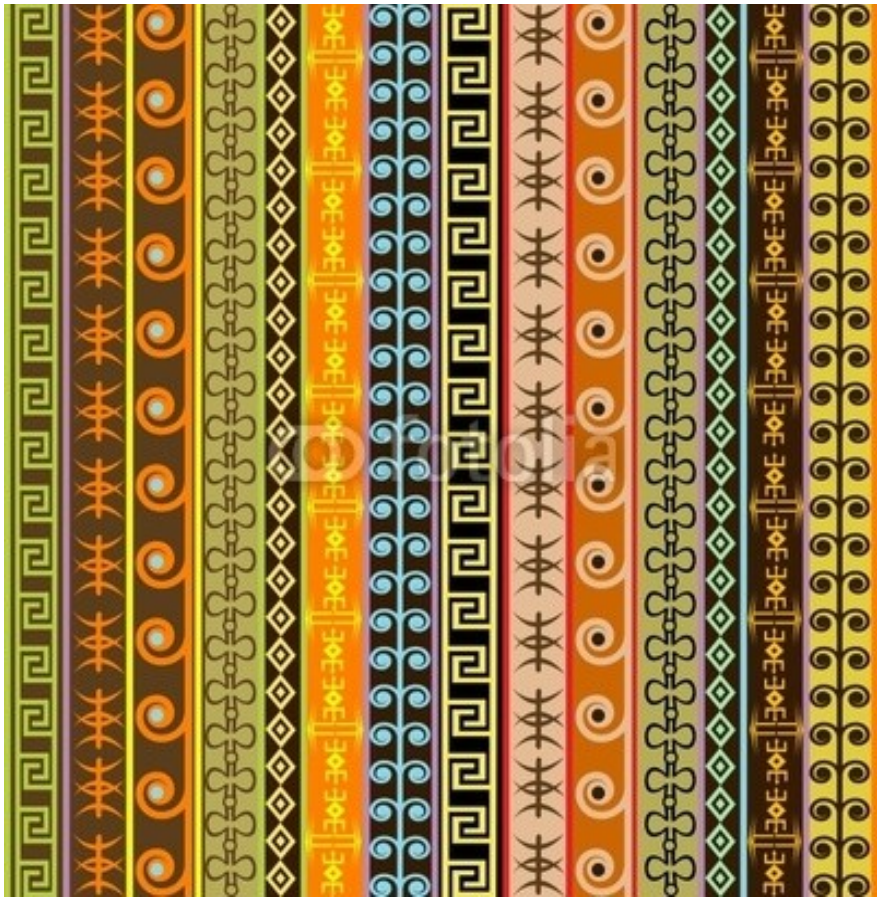

**Zadanie.** Na każdym z poniższych rysunków przedstawiono kilkanaście wzorów, w formie pionowych pasów. Rozpoznaj typ symetrii każdego z tych wzorów – jako szlaku.

**Zadanie.** Poniższy rysunek przedstawia przykłady ornamentów w formie szlaków pochodzące z różnych kultur i okresów historycznych. Rozpoznaj typ symetrii każdego z tych ornamentów.

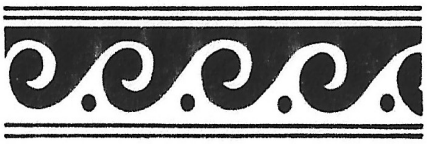

(*a*). *Ancient Greek.*

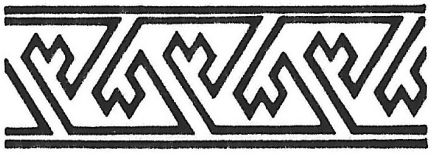

(*b*). *Medieval.*

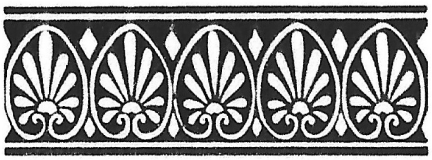

(*c*). *Ancient Greek.*

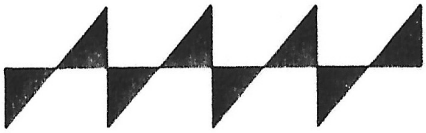

(*d*). *Navaho Indian.*

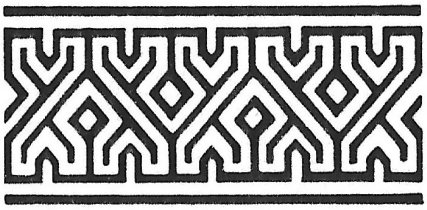

(*e*). *Islamic, sixteenth century.*

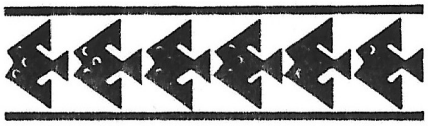

(*f*). *Inca, pre-Columbian.*

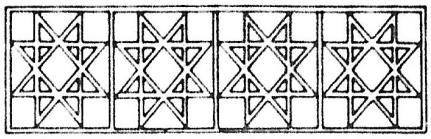

(*g*). *Chinese, seventeenth century.*